Exercice 1 :

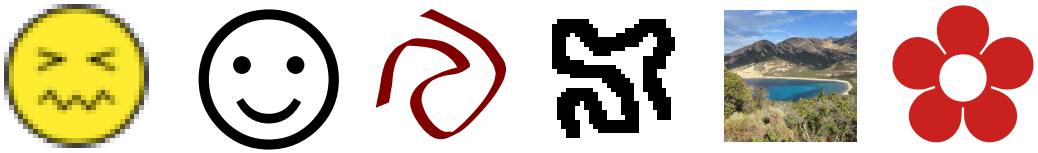

Entourer en bleu les objets matriciels et en rouge les objets vectoriels

La découpeuse laser utilise des objets *matriciels* ou *vectoriels* ? ……

Exercice 2

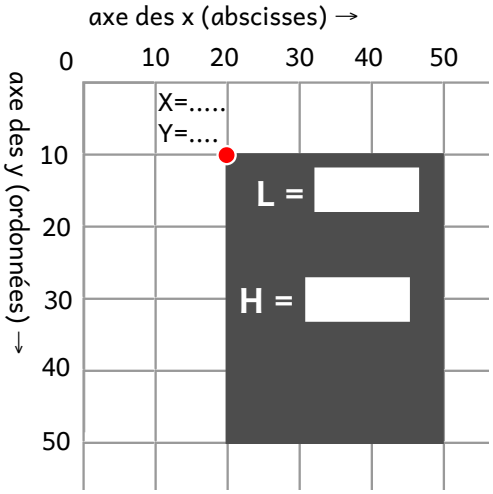

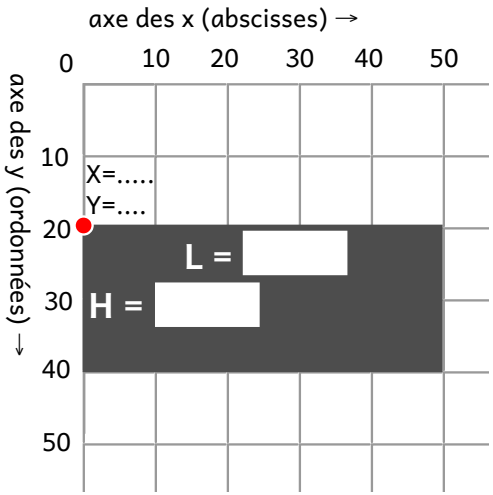

: Compléter les valeurs de X, Y, L et H sur les deux dessins

Exercice 3 :

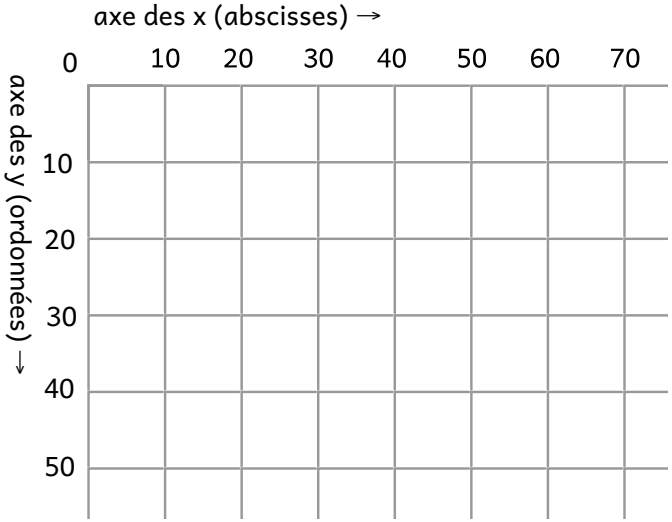

a) Construire un rectangle colorié en rouge avec :

X = 10 Y = 10
L = 20 H = 40

b) Construire un rectangle colorié en vert avec :

X = 40 Y = 20
L = 30 H = 10

Exercice 1 :

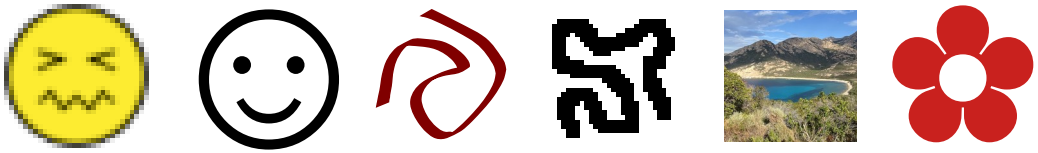

Entourer en bleu les objets matriciels et en rouge les objets vectoriels

La découpeuse laser utilise des objets *matriciels* ou *vectoriels* ? ……

Exercice 2

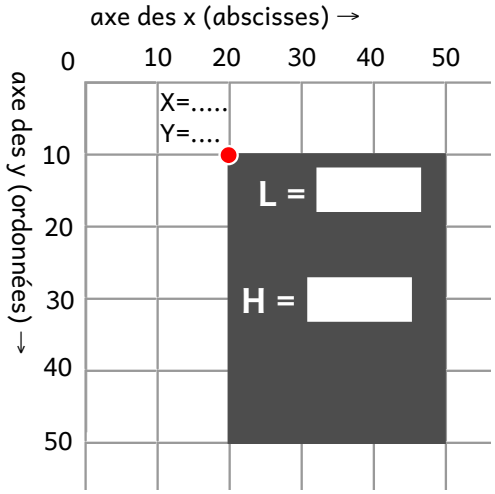

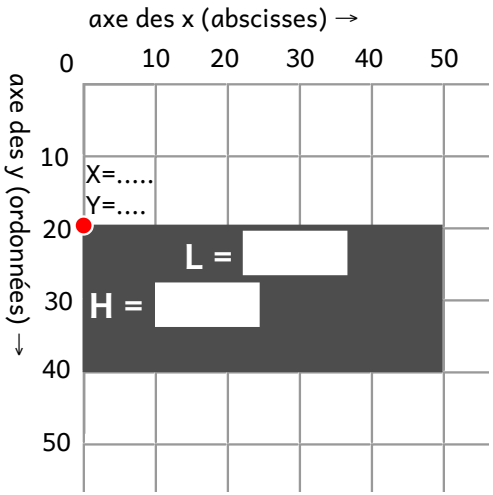

: Compléter les valeurs de X, Y, L et H sur les deux dessins

Exercice 3 :

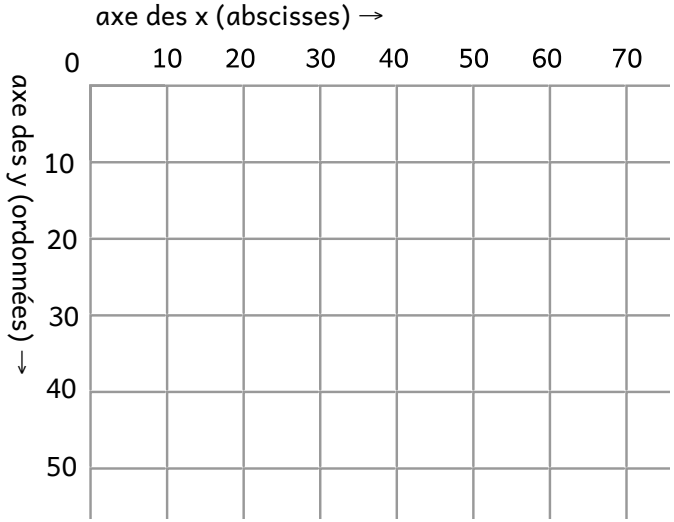

a) Construire un rectangle colorié en rouge avec :

X = 10 Y = 10
L = 20 H = 40

b) Construire un rectangle colorié en vert avec :

X = 40 Y = 20
L = 30 H = 10